Adı:..... Soyadı:..... Sınıfı ve No: 3/.....-.....

Aşağıdaki sayı bloklarıyla oluşturulan sayıları bulalım. Basamak adları ve basamak değerlerini boş yerlere yazalım.

	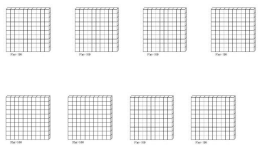		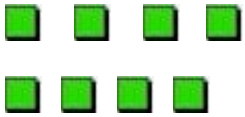
Basamak adları			
Sayının okunuşu			
Basamak değeri			

	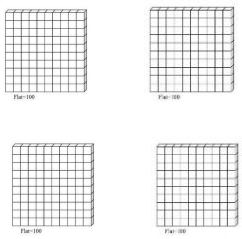	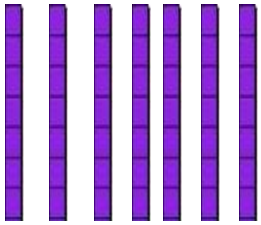	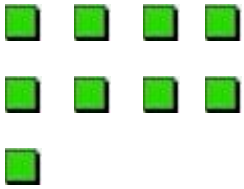
Basamak adları			
Sayının okunuşu			
Basamak değeri			

	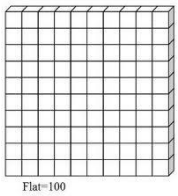	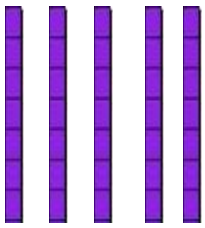	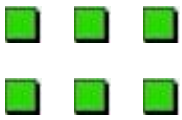
Basamak adları			
Sayının okunuşu			
Basamak değeri			